



# じこくと時間

## とけいを見て答えましょう！ (3)


ねん  
年

くみ  
組

なまえ  
名前


つぎの時間は 何分ですか。

1




こた  
答え 10分

2




こた  
答え 45分

3



こた  
答え 30分

4



こた  
答え 25分